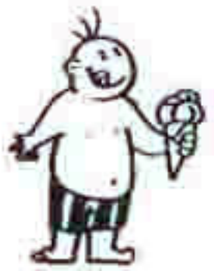

FICHA 6

EL CENSO

sexo	edad	estado civil	estudios	profesión	centro de trabajo	lugar de nacimiento
H/M		S/C/V	P/M/S			localidad y provincia

Las anotaciones que debes hacer para cumplimentar el cuadro del censo son las siguientes:

Sexo: H: Hombre
M: Mujer

E. Civil: S: Soltero/a
C: Casado/a
V: Viudo/a

Estudios P: Primarios
M: Medios
S: Superiores

Centro de trabajo:
Especificar tipo de empresa, si es estudiante, parado/a o jubilado/a.

Lugar de nacimiento
Localidad y provincia

MODELOS TEORICOS DE PIRAMIDES DE POBLACION

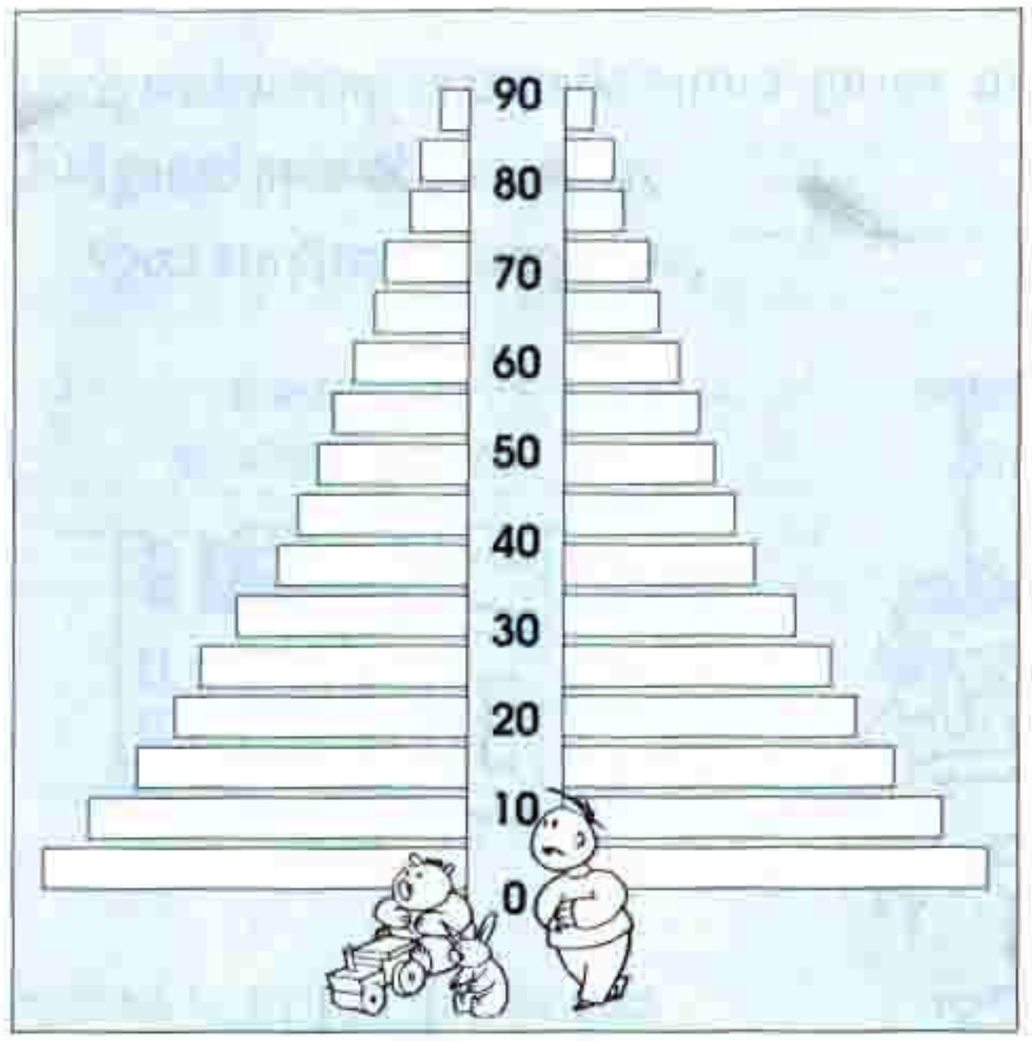

Fig. 1.- Pirámide de edades con forma de Torre Eiffel de un país con población joven.

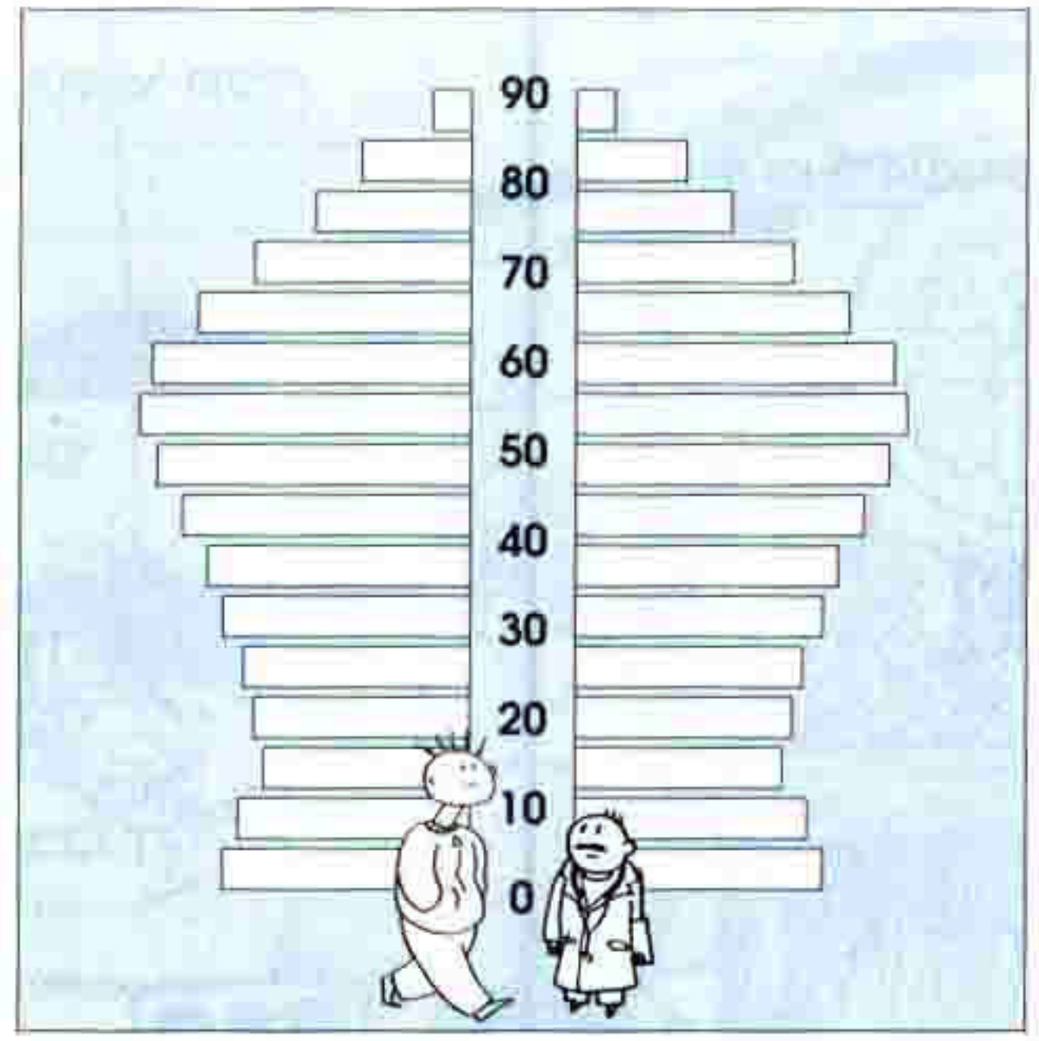

Fig. 2.- Pirámide de edades con forma de hucha, de un país con población madura.

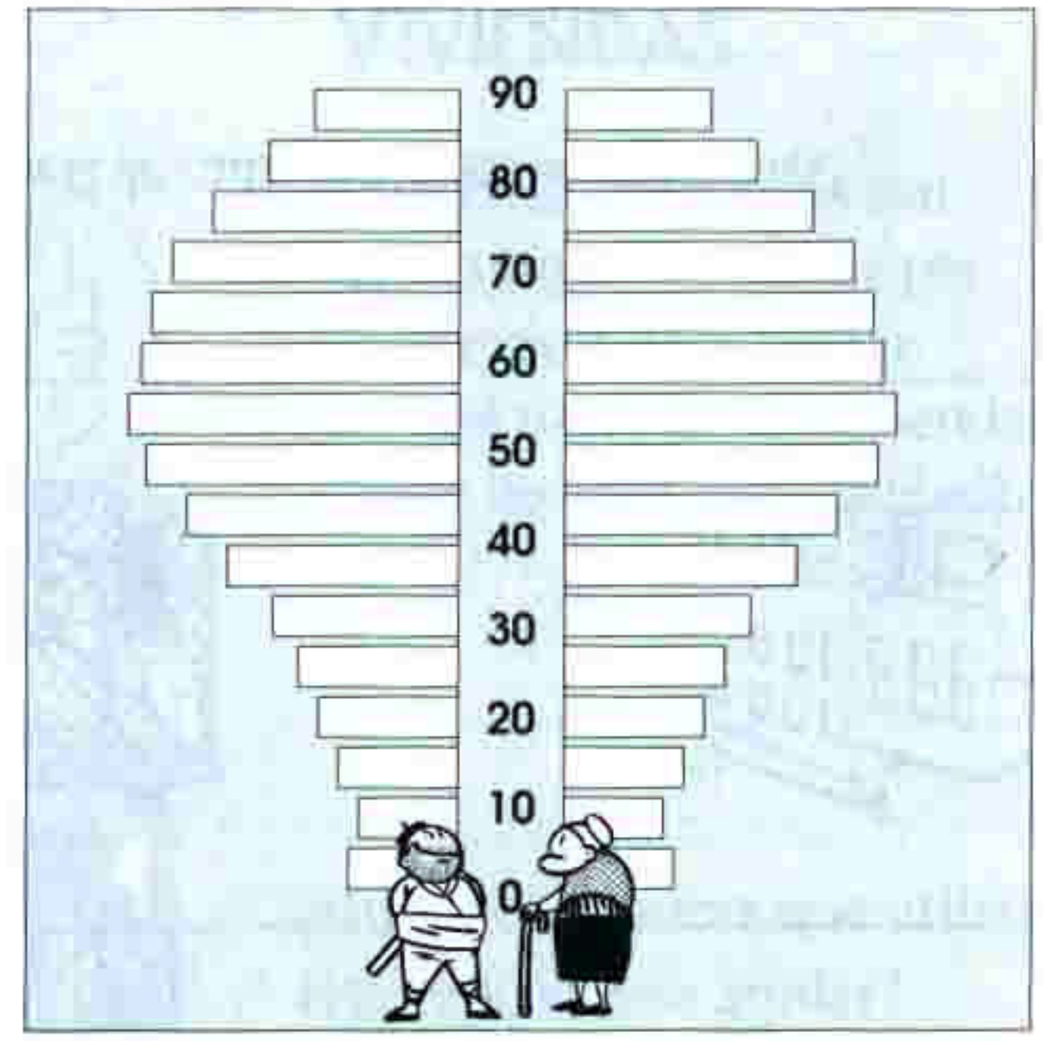

Fig. 3.- Pirámide de edades con forma de urna, de un país con población vieja.

¿A cual de estos modelos se parece la pirámide obtenida en clase? _____

Teniendo en cuenta la edad de las personas de tu pueblo, ¿qué pedirías al Ayuntamiento para mejorar sus condiciones de vida?.

_____

_____

_____

_____

VIVIENDAS

Rodea con un círculo el tipo de vivienda que más abunde en tu pueblo

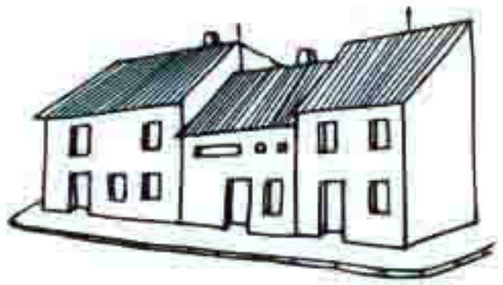

CASAS DE PLANTA BAJA
UNIFAMILIAR

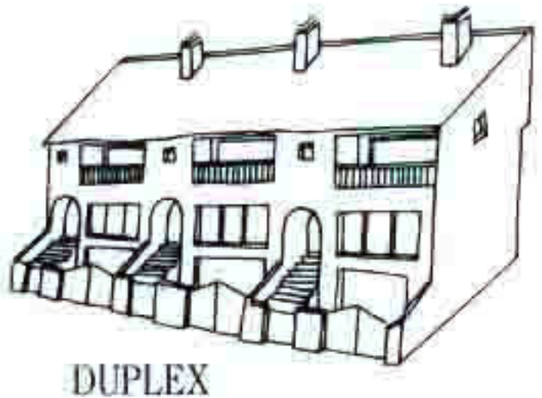

DUPLEX

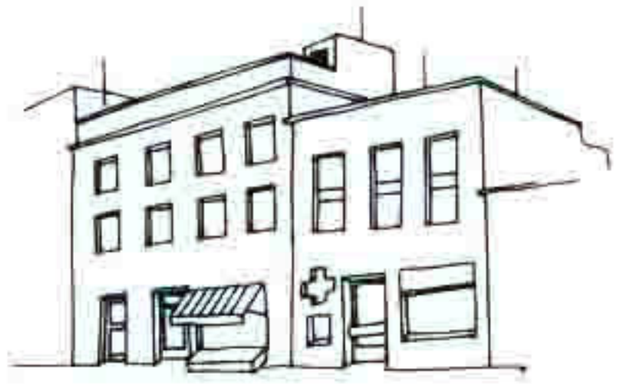

BLOQUES DE UNA O
DOS PLANTAS

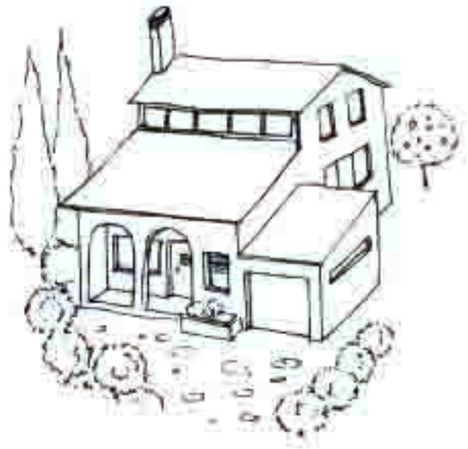

CHALETS
o casas de campo

¿Son antiguas o modernas? _____

¿Están bien conservadas? _____

¿Son parecidas en color, altura, forma, materiales, etc...?

_____

_____

¿De qué materiales están construidas? (ladrillo, piedra,...)

_____

Escribe debajo de cada dibujo los materiales con los que se han construido estas viviendas.

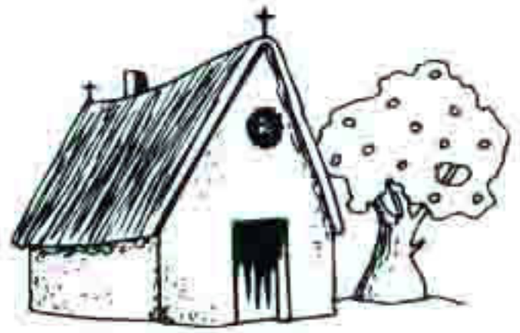

_____

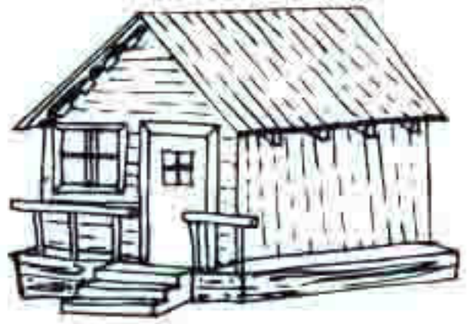

_____

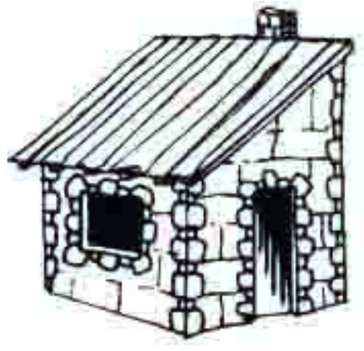

_____

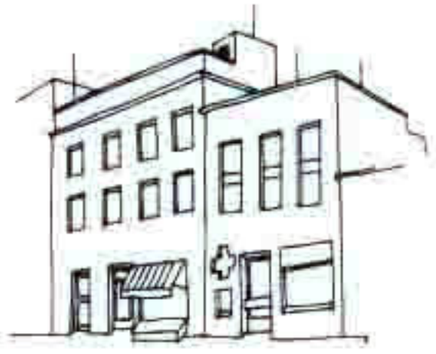

_____

¿Cuál es la procedencia de cada uno de estos materiales?

_____

Si vivieras en un lugar frio ¿Qué material elegirías para tu vivienda? _____

¿Por qué? _____

_____

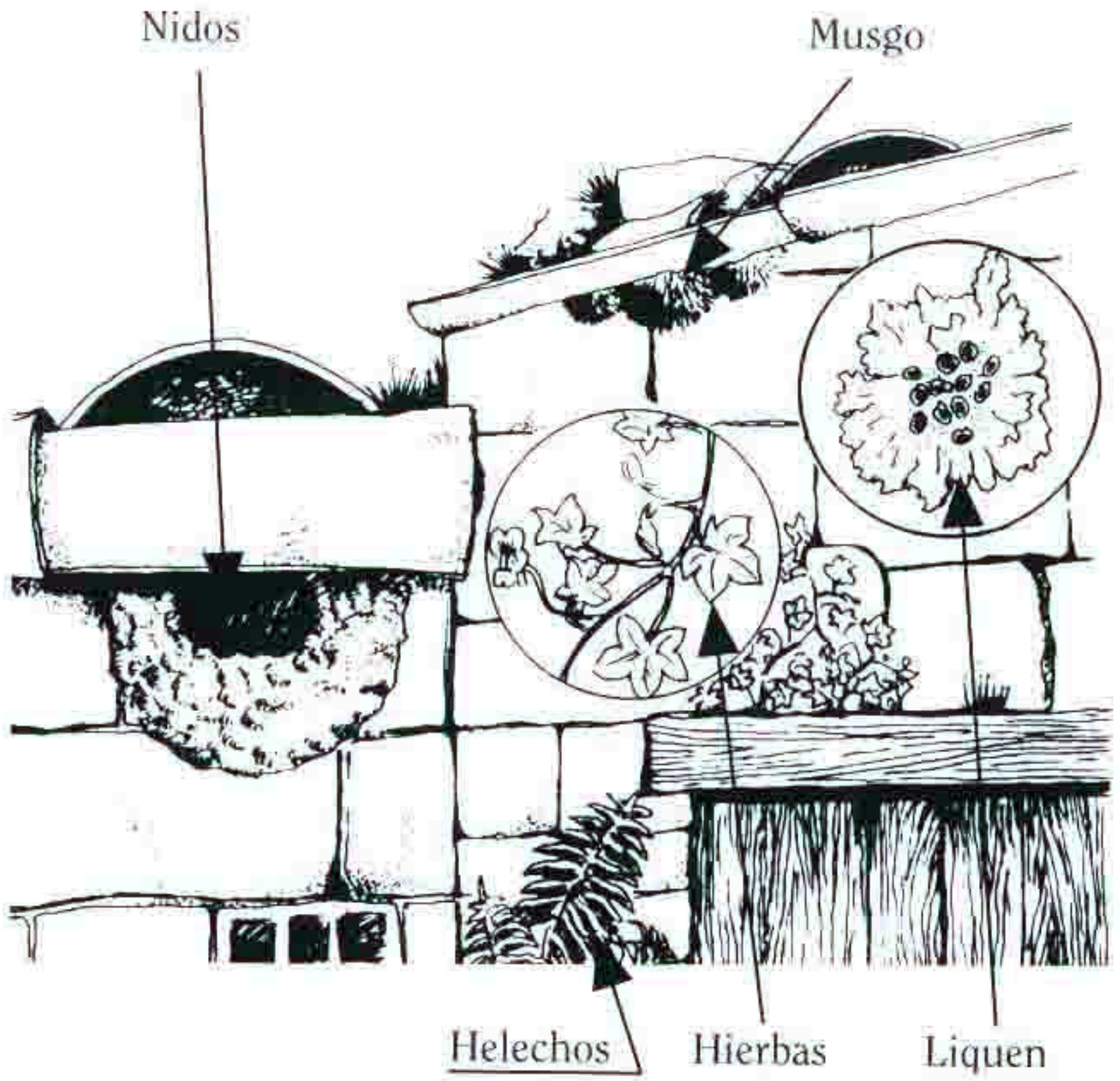

En las paredes de las casas antiguas, se observan grietas en cuyo interior pueden crecer las plantas.

Busca una de estas paredes.
¿Qué plantas ves?

Explora la grieta donde has encontrado las plantas. ¿Tiene tierra en su interior?

¿De donde viene la tierra?

¿Qué es lo que desgasta y rompe las paredes?

VIVIENDAS

También las viviendas son lugares típicos elegidos por algunas aves para anidar.
¿En qué parte de las viviendas anidan las aves de la ciudad?

¿Qué aves conoces que utilizan estas zonas para anidar?

¿Has encontrado otros animales?

CALLES

Rodea con un círculo las características que correspondan con las calles de tu pueblo.

MIS CALLES...

están iluminadas
están asfaltadas
son ruidosas
son tranquilas
son de tierra
son anchas
no tienen aceras
están sucias
tienen arboles
tienen aceras
son oscuras
están limpias
son estrechas
no tienen árboles

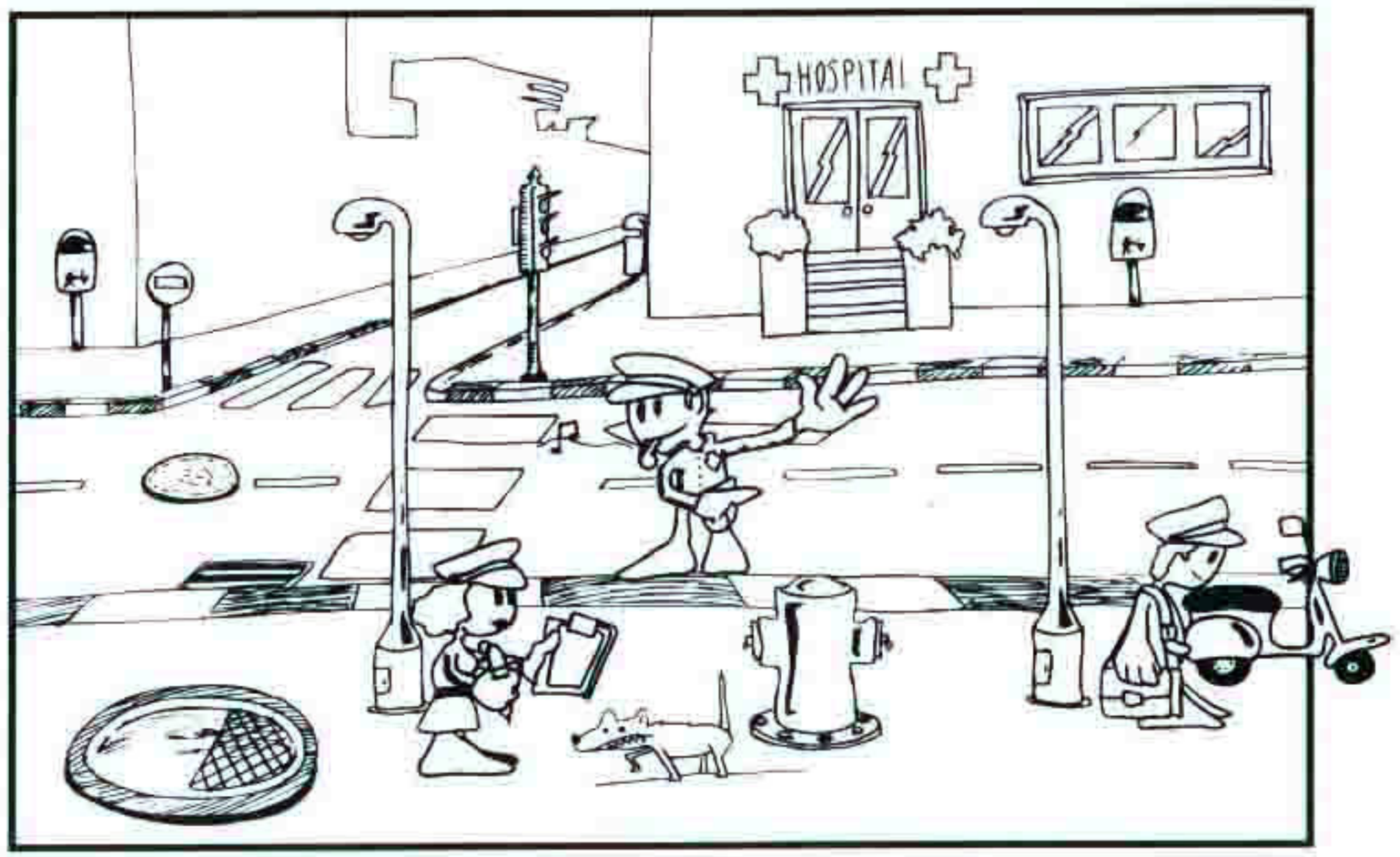

En las calles importantes suelen haber muchos elementos destinados a mantener el orden, la limpieza y la seguridad. Indica para qué sirven:

Los semáforos _____

Las aceras _____

Los pasos de peatones _____

Las papeleras _____

Las señales de tráfico _____

Las alcantarillas _____

Las farolas _____